L'EURO

CALCOLARE IL RESTO

Osserva la tabella ed indica quali banconote o monete utilizzare per l'acquisto degli oggetti qui sotto.

	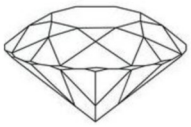	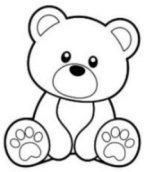	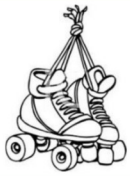	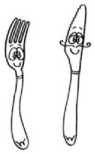	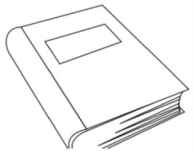
	3.700€	23€	85€	9€	77€
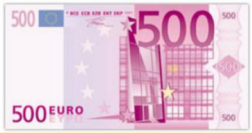	6				
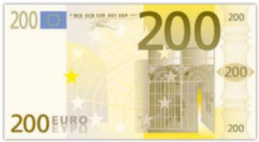	3				
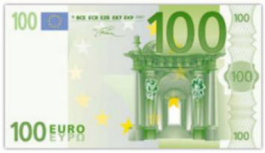	1				
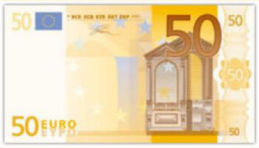					
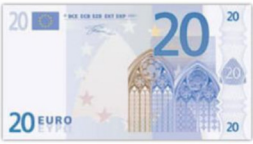					
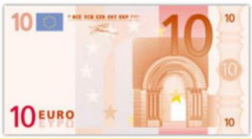					
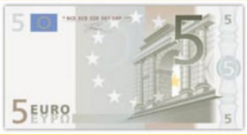					
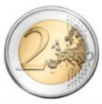					
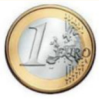					

SCHEDE DIDATTICHE.it